Le sport scolaire de l'Ecole publique

Jeu des cerceaux

O'Rencontre

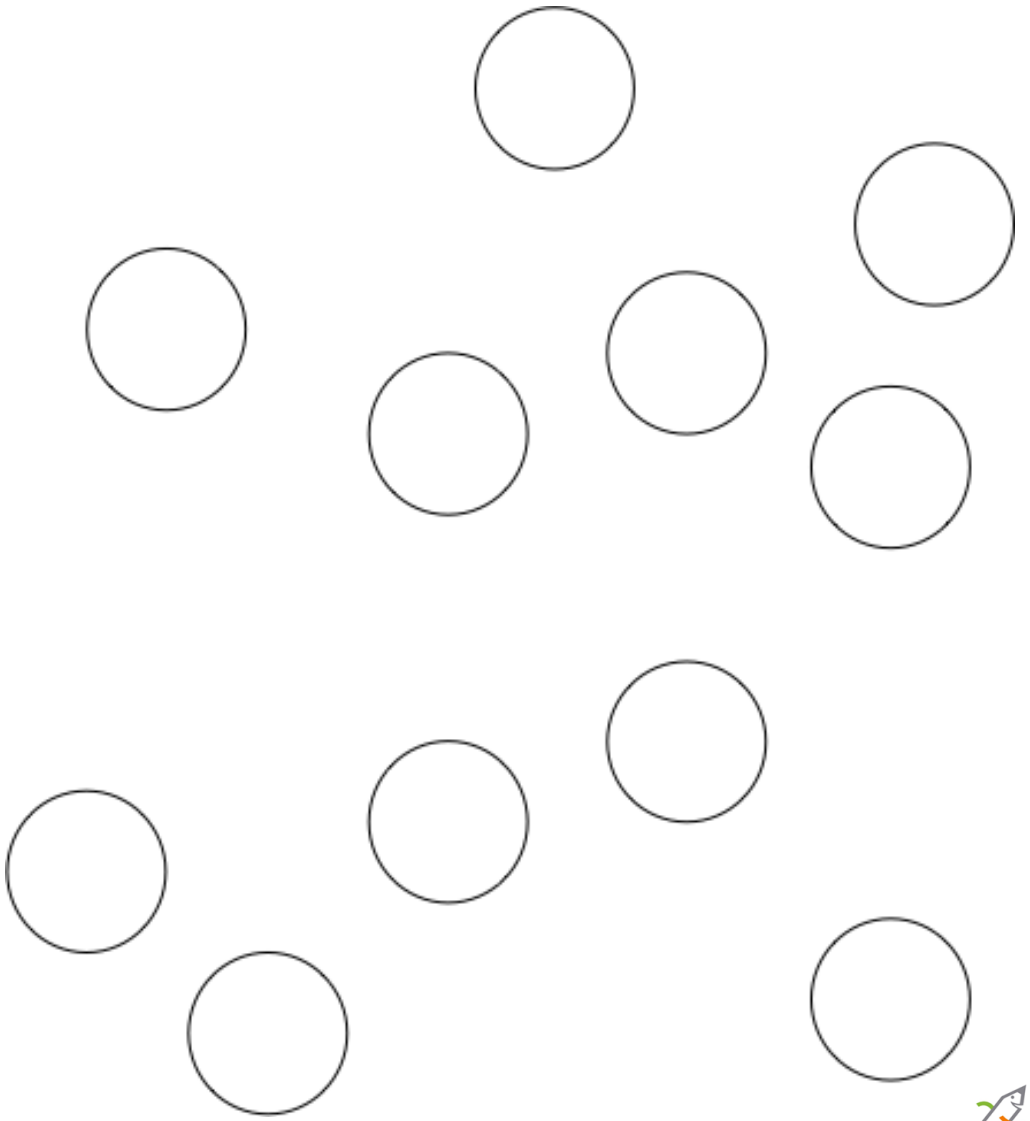

Union Sportive de l'Enseignement du Premier Degré

usep

Le sport scolaire de l'Ecole publique

Jeu des cerceaux

O'Rencontre

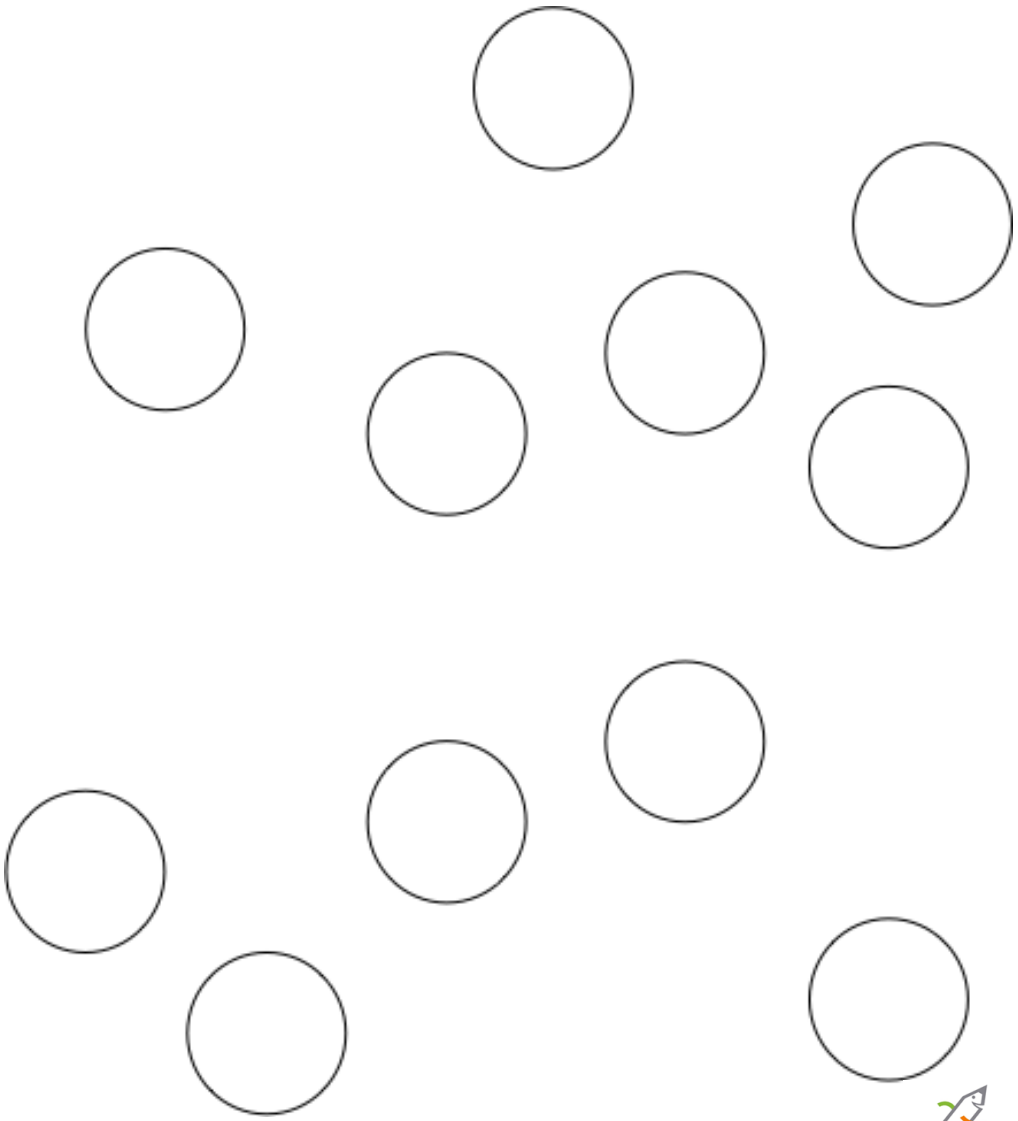

Union Sportive de l'Enseignement du Premier Degré

usep

Le sport scolaire de l'Ecole publique

O'Rencontre

Jeu des cerceaux

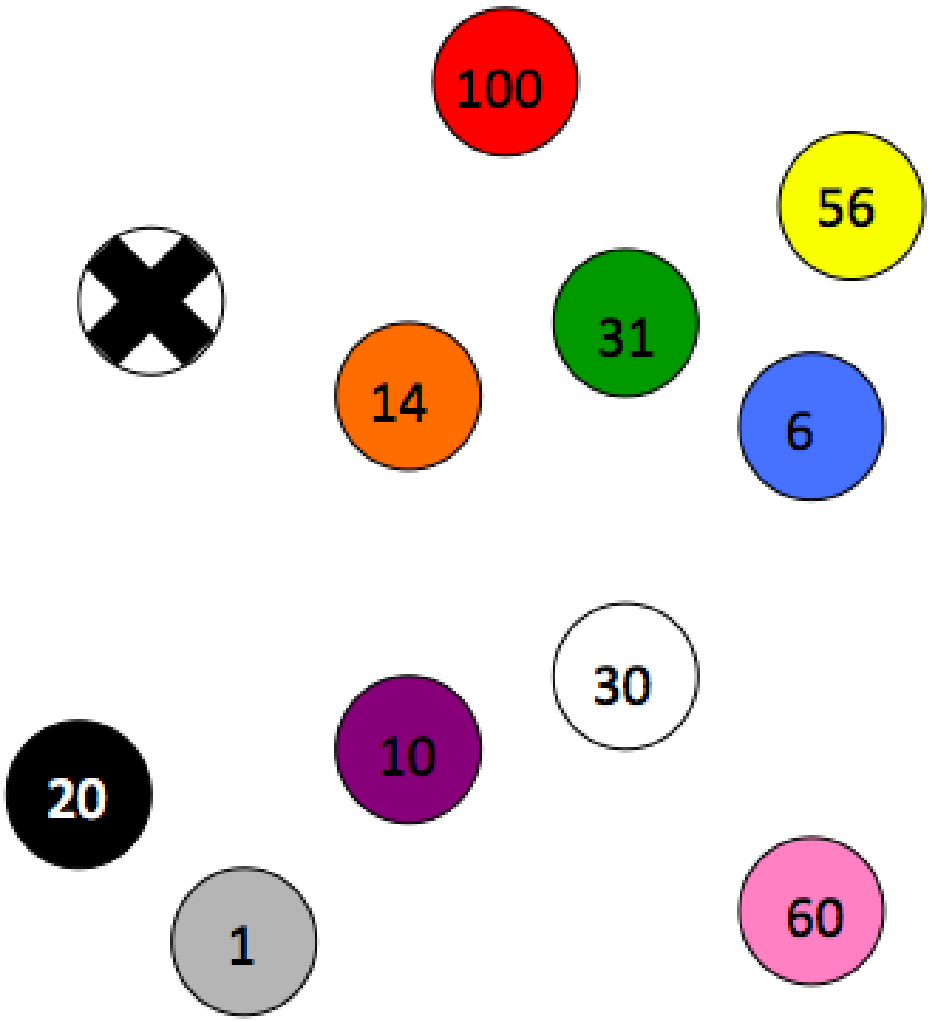

Union Sportive de l'Enseignement du Premier Degré
Le sport scolaire de l'Ecole publique

O'Rencontre

Jeu des cerceaux

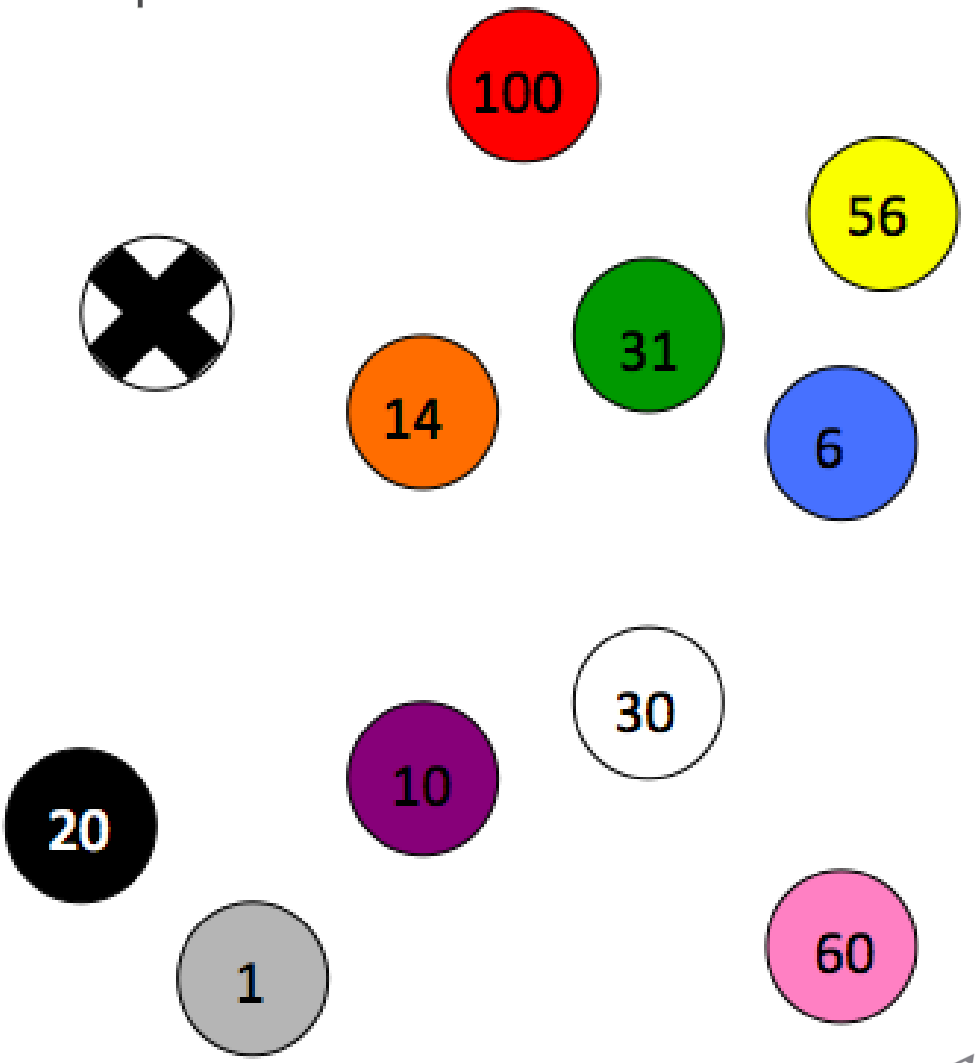

O'Rencontre
Jeu des cerceaux

	problèmes	Solutions
	Le double de 5	
	6 dizaines	
	Le nombre de côtés d'un hexagone	
	40 - 9	
	7+7+7+7+7+7+7+7	
	Le nombre de jours dans deux semaines	
	10 + 20 + 30 + 40	
	29 < …… < 31	
	100 cm = … m	
	Le nombre de pattes pour 8 poules et 1 chien	

Fais tes essais

Union Sportive de l'Enseignement du Premier Degré
Le sport scolaire de l'Ecole publique

O'Rencontre
Jeu des cerceaux

	problèmes	Solutions
	Le double de 5	
	6 dizaines	
	Le nombre de côtés d'un hexagone	
	40 - 9	
	7+7+7+7+7+7+7+7	
	Le nombre de jours dans deux semaines	
	10 + 20 + 30 + 40	
	29 < …… < 31	
	100 cm = … m	
	Le nombre de pattes pour 8 poules et 1 chien	

Fais tes essais

Union Sportive de l'Enseignement du Premier Degré