Algorithmique et programmation.

Exercice.

Soient les motifs et les algorithme suivants

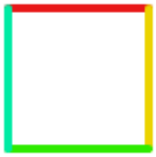	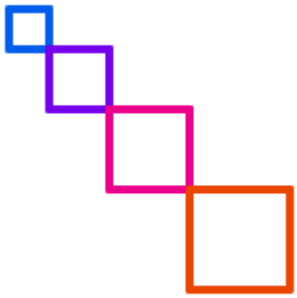	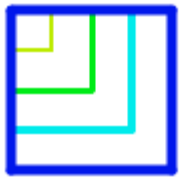
Motif A	**Motif B**	**Motif C**

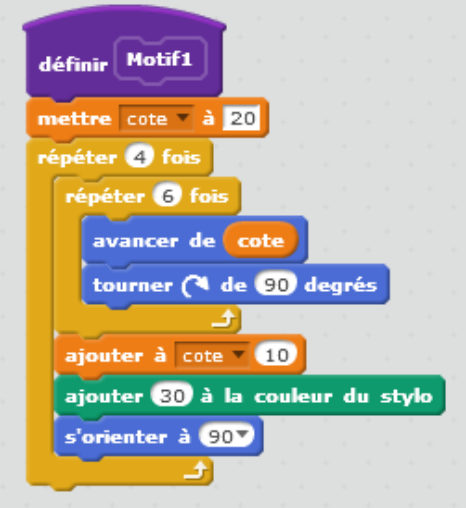	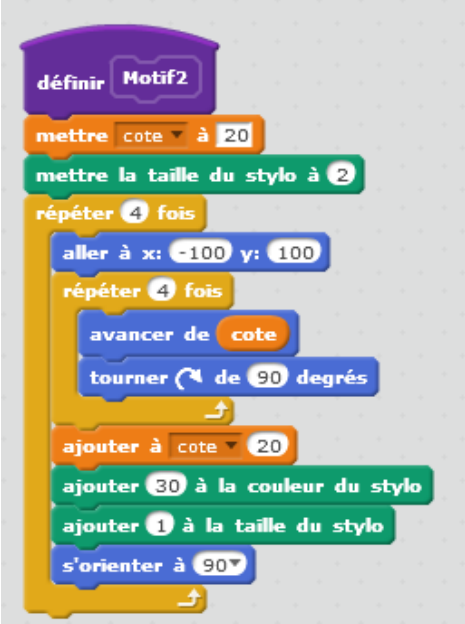	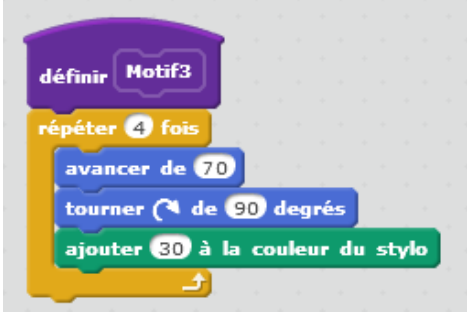
Algorithmique 1	Algorithmique 2	Algorithmique 3

1. Quel algorithmique donne le motif A.
2. Que dire des autres algorithmes (pour les plus avancés).